KÜTLELERİ KARŞILAŞTIRALIM

Soruları ve bilgileri öğrencilerimize okuyalım.

- Görseli inceleyelim ve hangisi ağır, hangisi hafif torbalar taşıyor söyleyelim. Neden böyle düşündüklerini soralım.

AĞIR

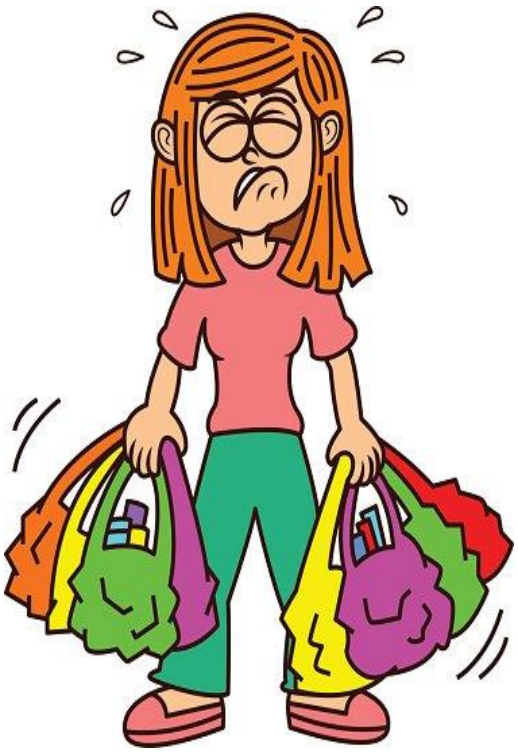

HAFİF

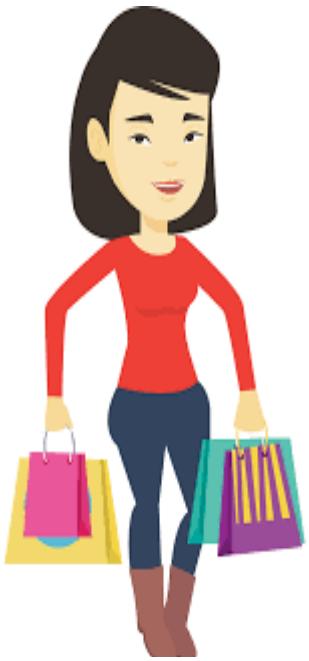

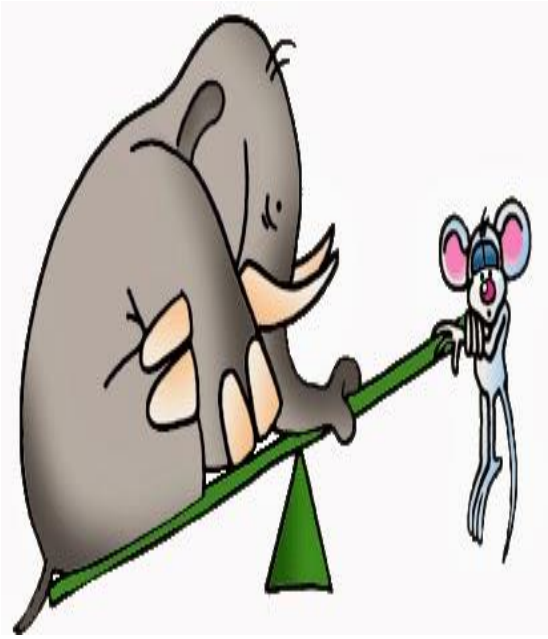

Sizce hangisi daha ağırdır?

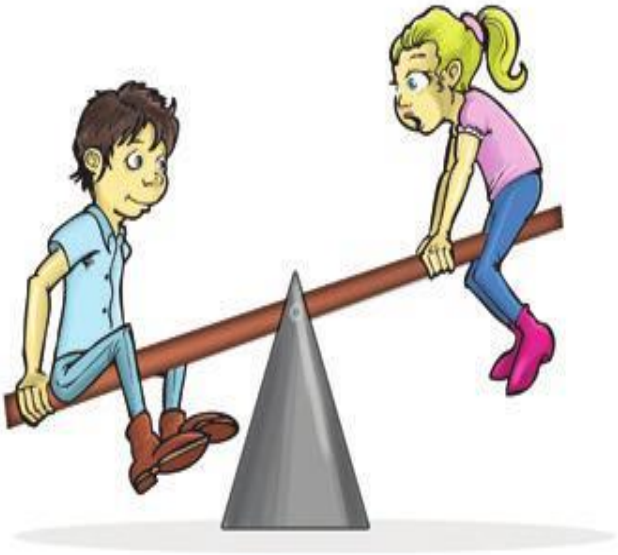

Sizce hangisi daha ağırdır?

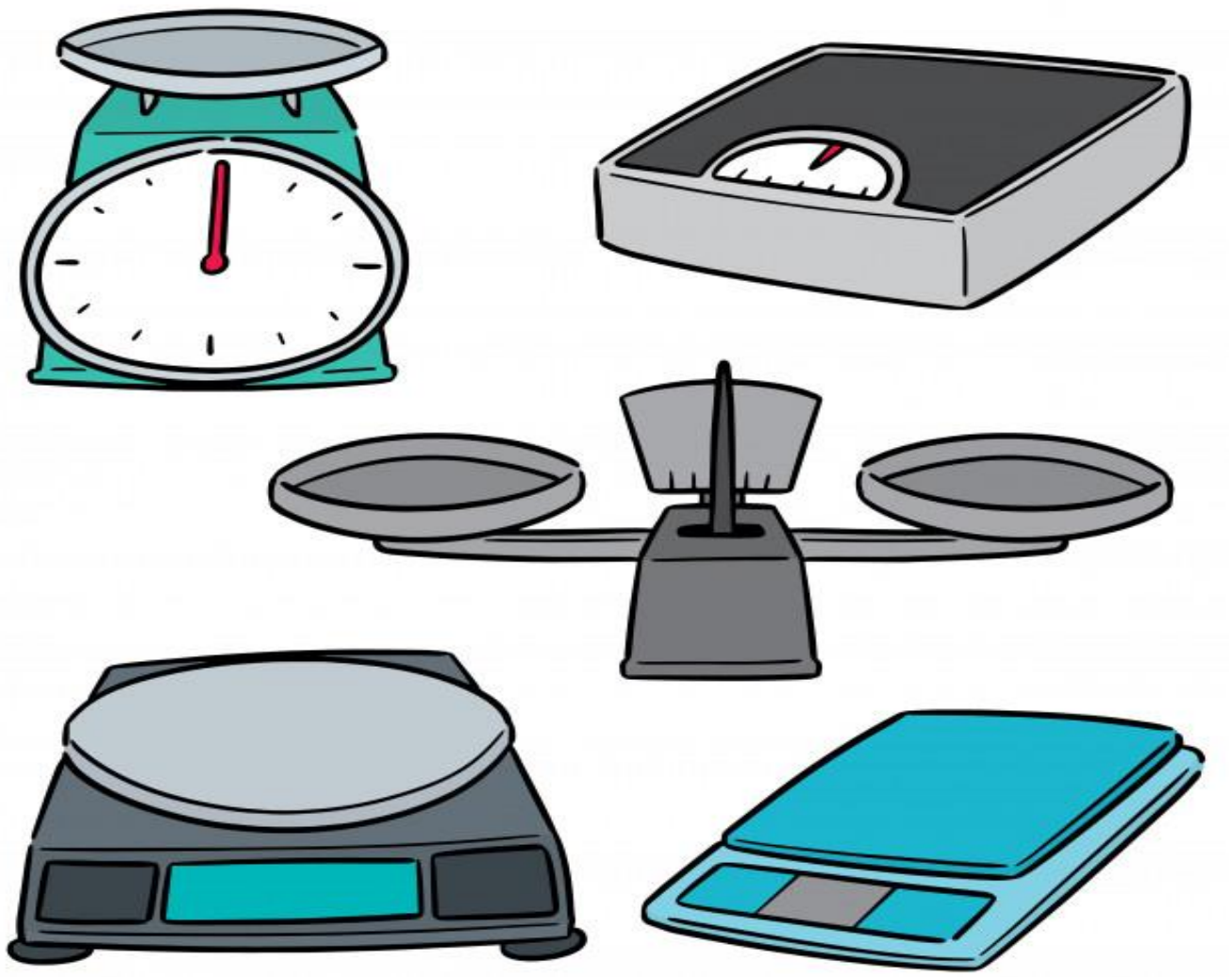

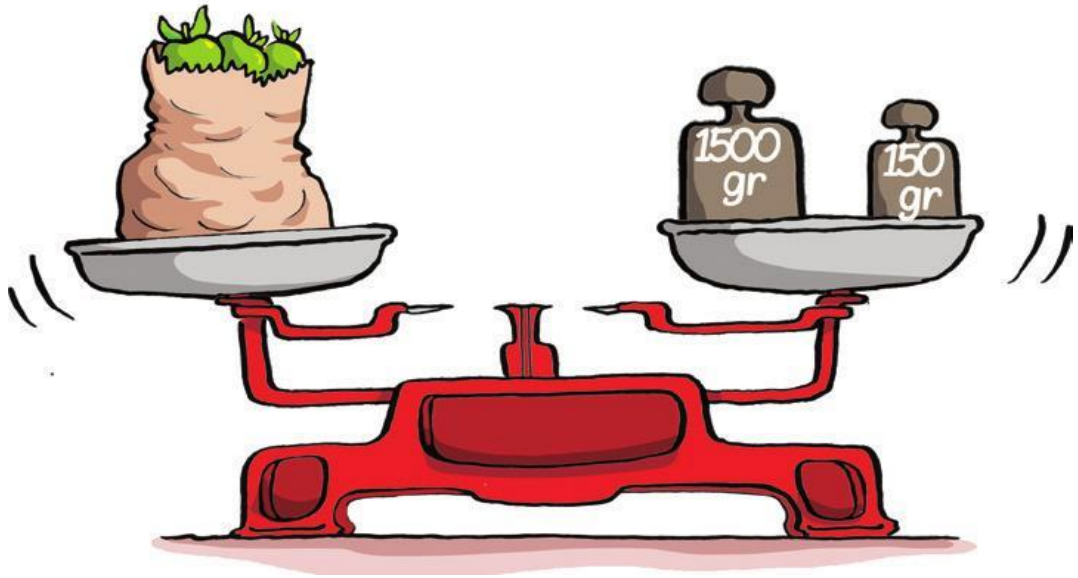

Kütle ölçme araçlarından hangilerini daha önce gördünüz?

Benim adım eşit kollu terazi. Kütlelerin ağırlıklarını benimle ölçebilirsiniz.

Ağır olanları söyleyelim, işaretleyelim.

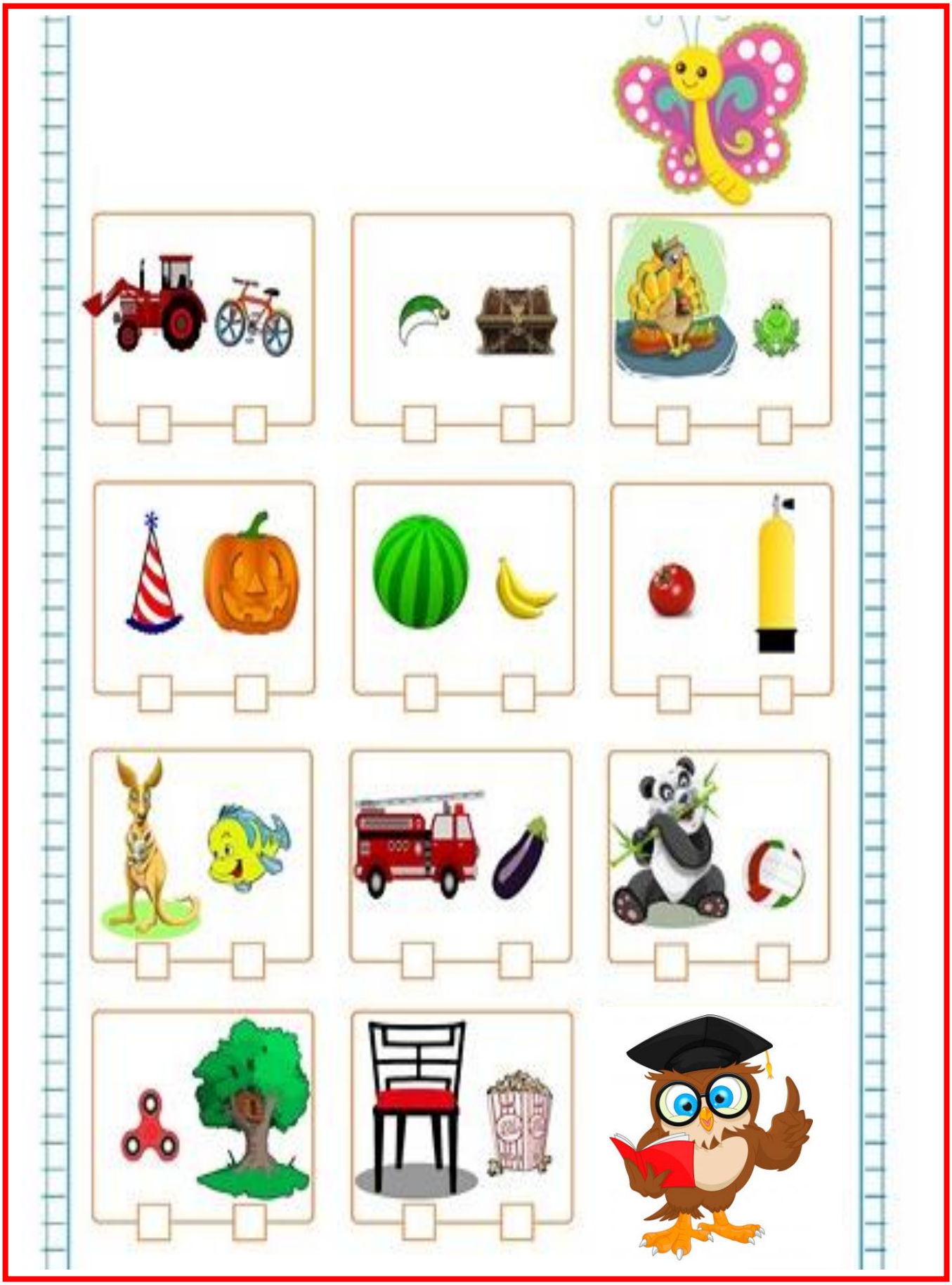

Hafif olanları söyleyelim.

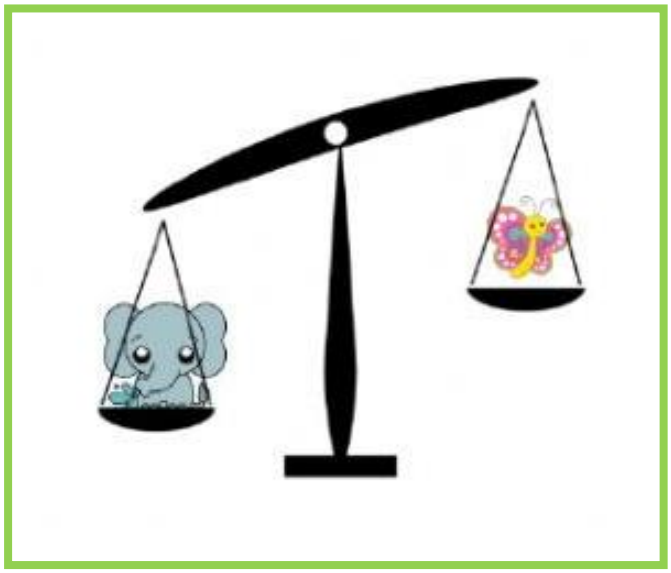

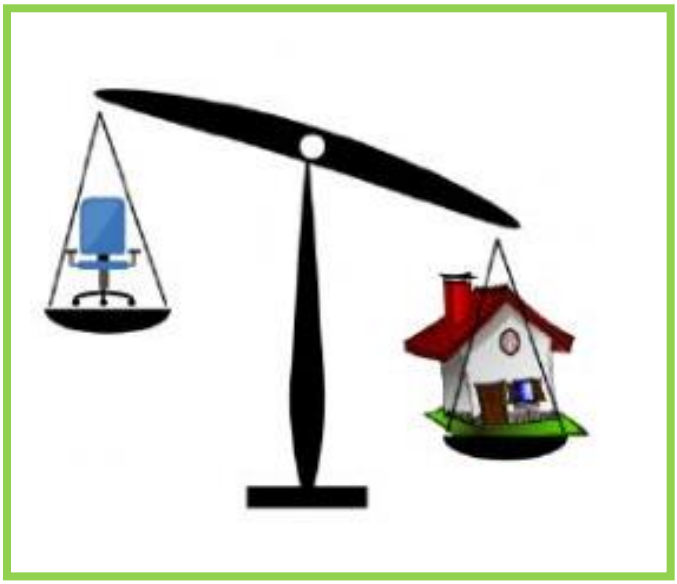

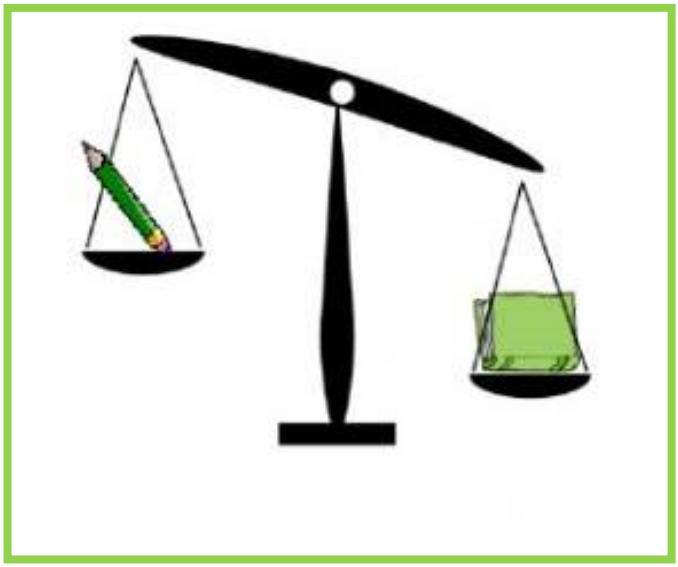

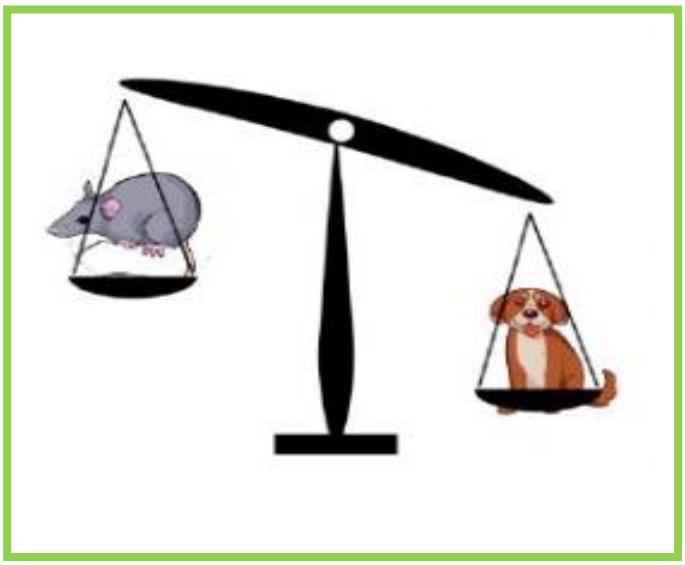

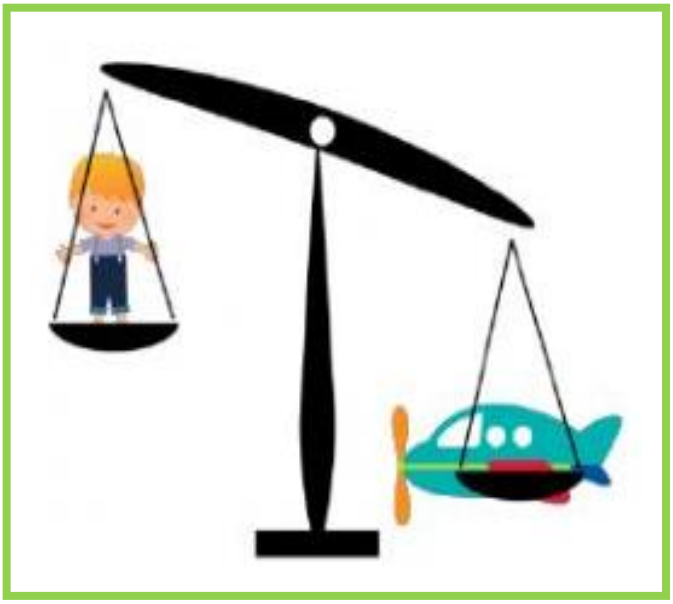

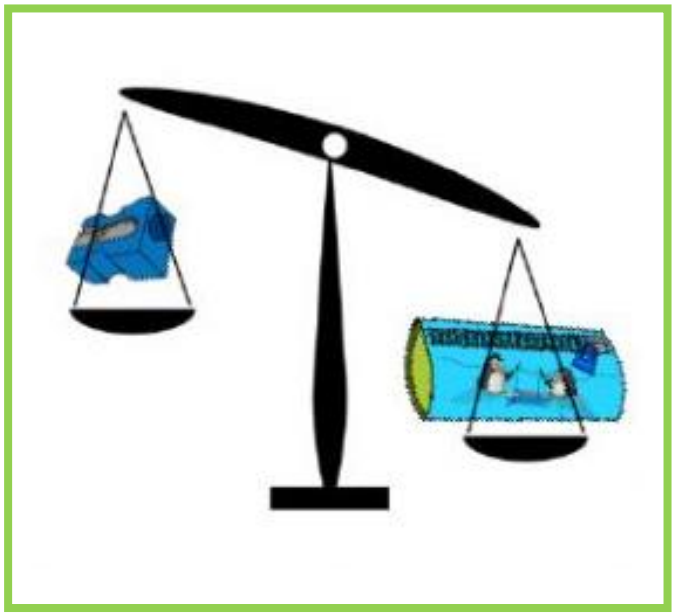

Görsele göre soruları cevaplayalım.

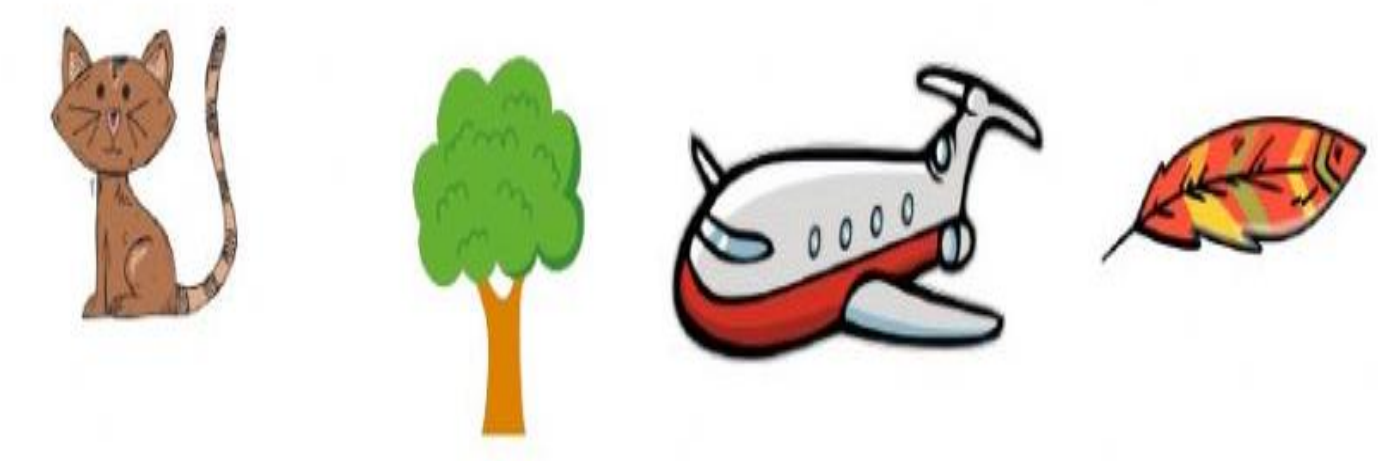

1. Hangisi en ağırdır?
2. Hangisi en hafiftir?
3. Hangisi ağaçtan ağırdır?
4. Hangisi kediden hafiftir?

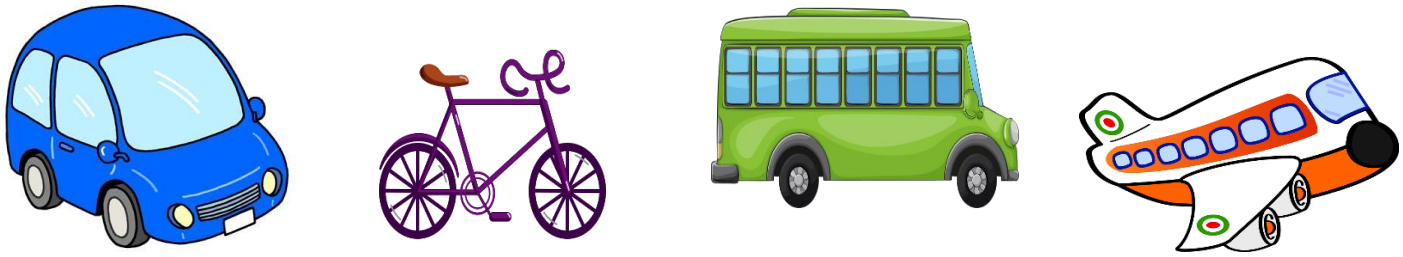

1- Hangisi en ağırdır?
2- Hangisi en hafiftir?
3- Hangisi otobüsten ağırdır?
4- Hangisi arabadan hafiftir?

Görsele göre soruları cevaplayalım.

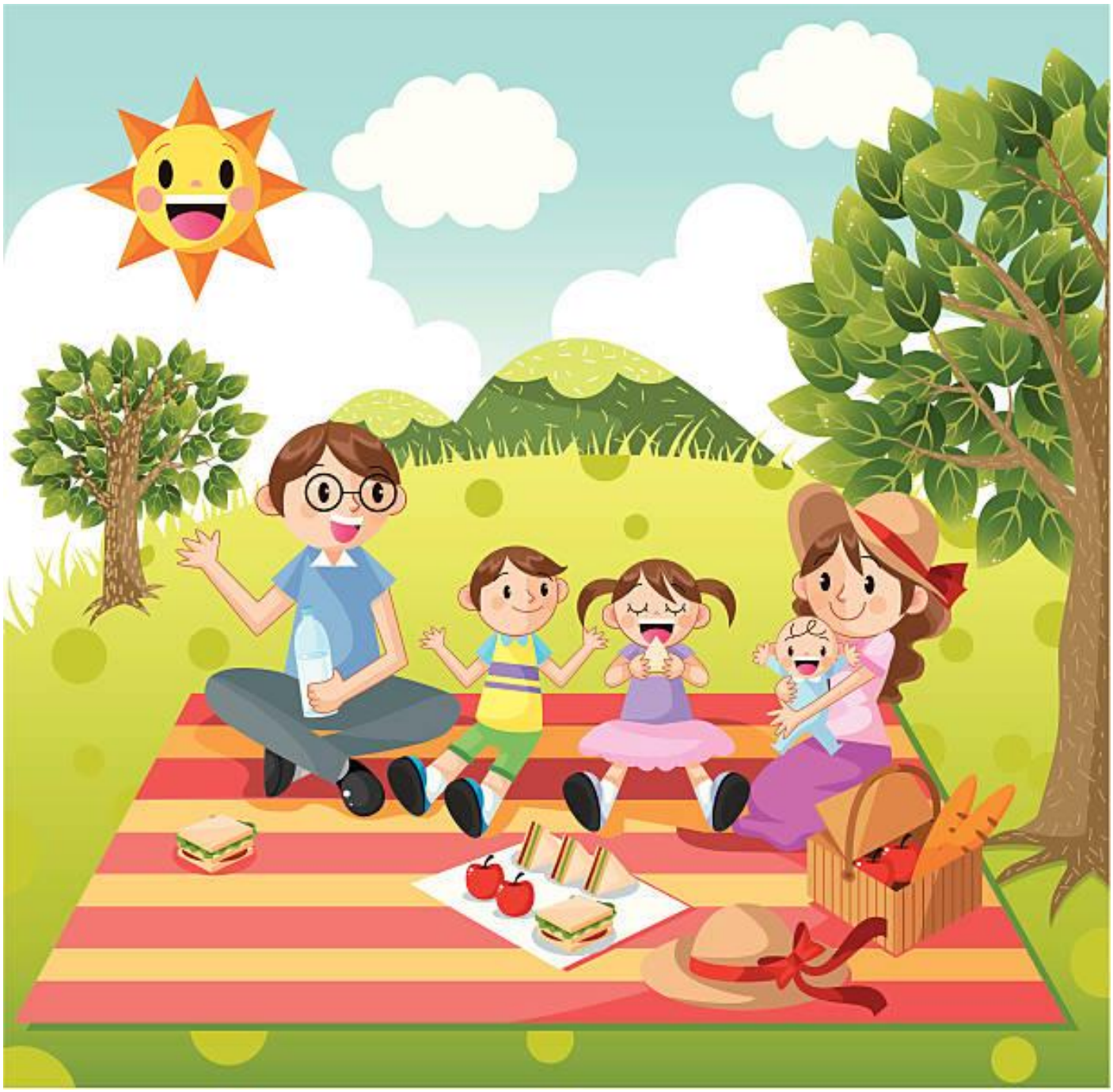

1- Ailedeki en hafif kişi kimdir?
2- Ailedeki en ağır kişi kim olabilir?
3- Görseldeki en ağır varlık hangisidir?
4- Sizce görseldeki en hafif varlık hangisidir?

Funda Menekşe